Uzraksti ciparu **1**!

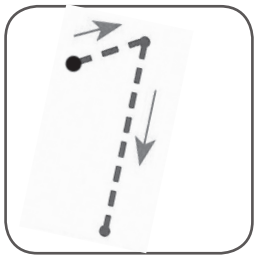

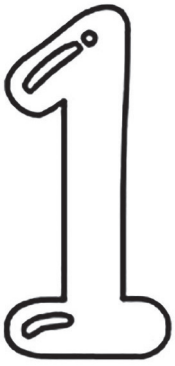

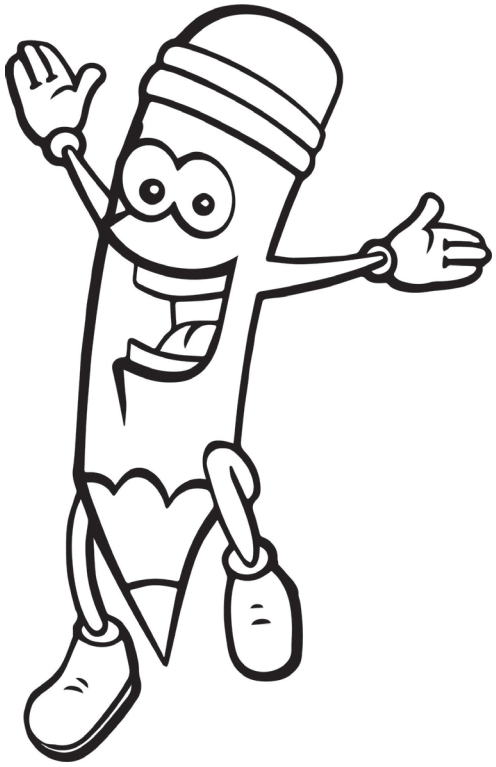

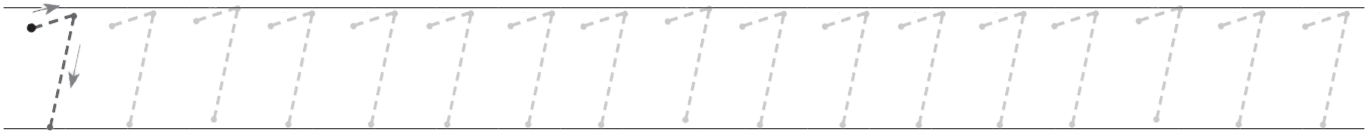

Izkrāso ciparu un zīmējumu!

VIENS

1

1																					
1																					
1																					
1																					
1																					
1																					

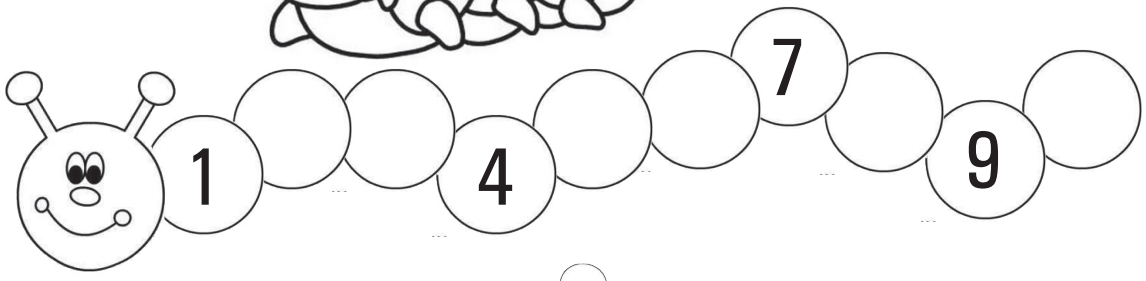

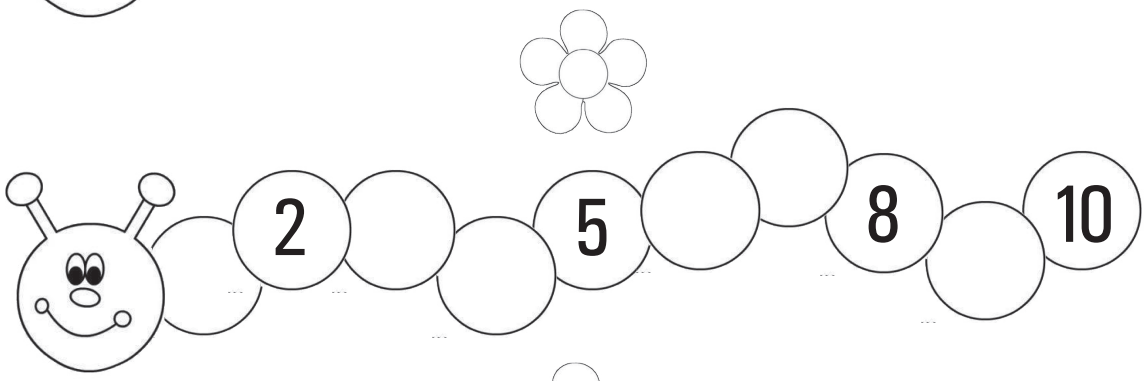

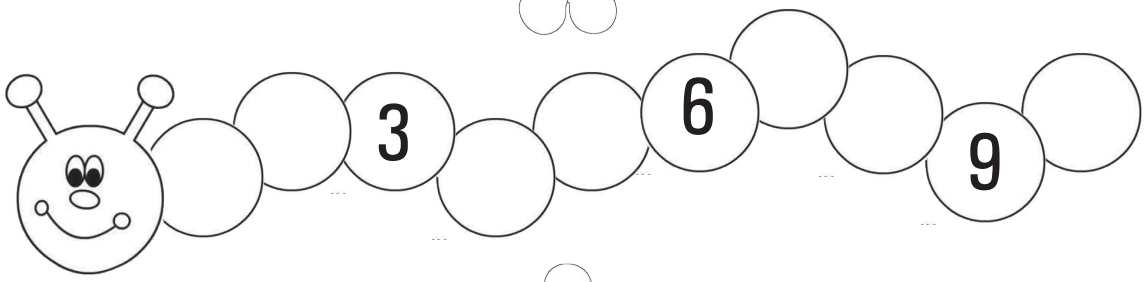

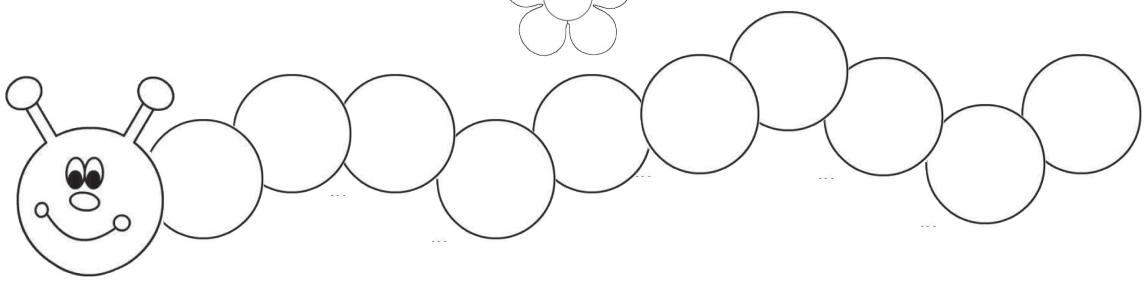

Tukšajos apļos pēc kārtas ieraksti trūkstošos ciparus! Izkrāso zīmējumus!

Tukšajā kvadrātā ieraksti pareizo iznākumu!

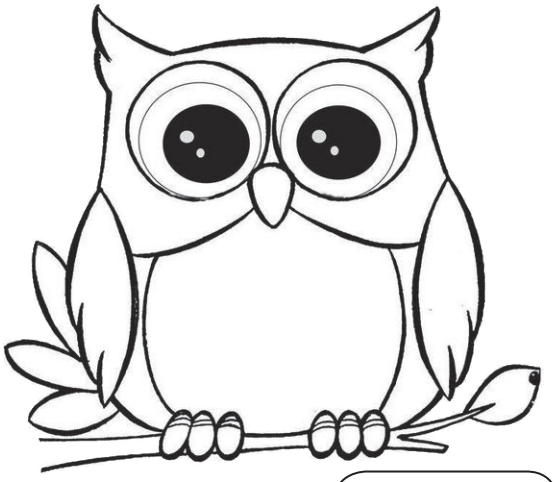

Izkrāso zīmējumu!

10 – 5 = ☐

6 – 4 = ☐

6 + 3 = ☐

3 + 4 = ☐

9 – 2 = ☐

Tukšajā kvadrātā ieraksti skaitli, lai dabūtu pareizo iznākumu!

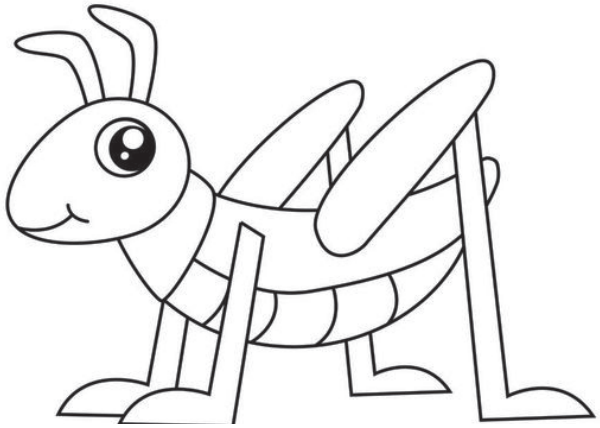

Izkrāso zīmējumu!

10 − □ = 6

5 + □ = 7

8 − □ = 5

2 + □ = 4

9 − □ = 1